UNIVERSITE MOULAY ISMAIL
Faculté des Sciences et Techniques
Département de Chimie
Errachidia

Année Universitaire : 2019-2020

TD de Chimie Organique
BCG/S4/C245

Série 2

Exercice I

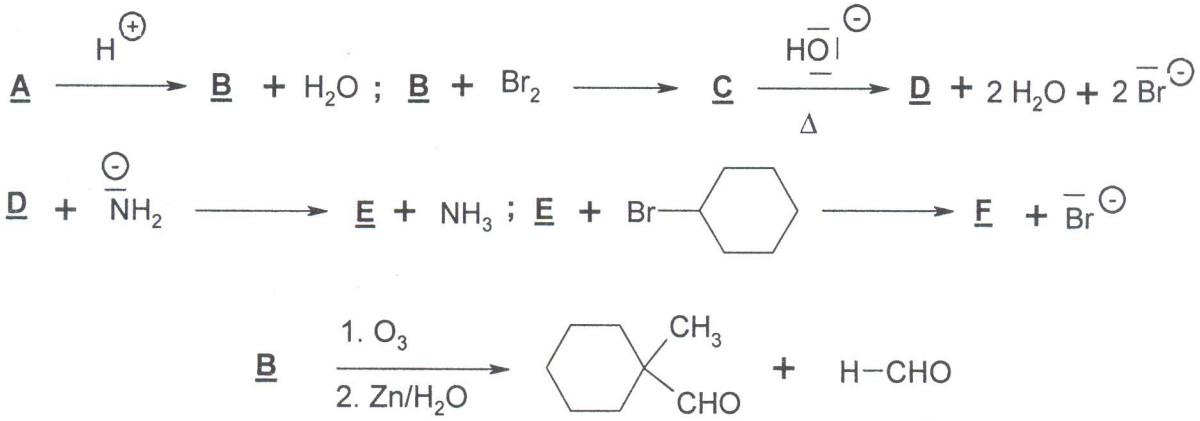

Identifier dans les enchaînements réactionnels suivants, les composés représentés par les lettres.

Exercice II

L'oxydation d'un alcène **A** par $KMnO_4$ à chaud fournit deux cétones **B** et **C**.
La cétone **B** est identifiée par comparaison avec un échantillon authentique obtenu en deux étapes:

- Etape 1 : réaction du 2-bromopropane sur l'acétylure de sodium
- Etape 2 : réaction du composé obtenu avec l'eau, en présence de sels mercuriques, et obtention d'un composé identique à **B**.

La cétone **C** peut être obtenue par hydratation du 3-phénylprop-1-yne.

a) Déterminer **A**, **B** et **C** en expliquant les réactions ci-dessus.
b) Pour lever l'indétermination qui subsiste sur la structure de **A**, on pratique une hydrogénation catalytique de **A** sur palladium. On obtient un mélange racémique RR + SS.

Quelle est la structure exacte de **A** ?

Exercice III

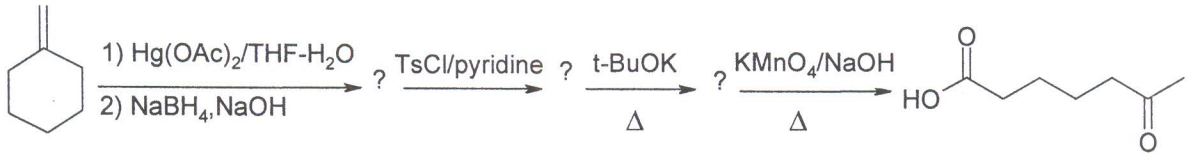

Indiquer les étapes intermédiaires pour arriver au produit final

TD Chimie organique

Série 2 Sn-Cnt 2014-2015

EX I

* $\underline{B} \xrightarrow[2.\ Zn/H_2O]{1.\ O_3}$ 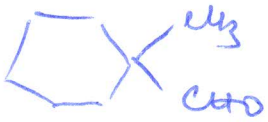 + HCHO

La réaction est une ozonolyse réductrice, le composé B est un éthylénique de structure :

$\underline{B}$ = 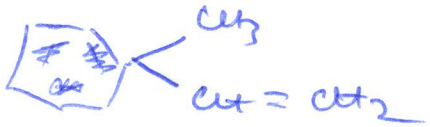

* $A \xrightarrow{H^{\oplus}} \underline{B} + H_2O$

A subit une déshydratation en milieu acide, c'est un alcool de structure

$\underline{A}$ = 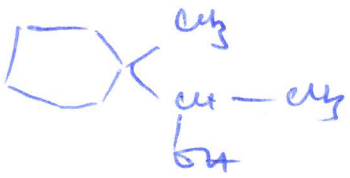

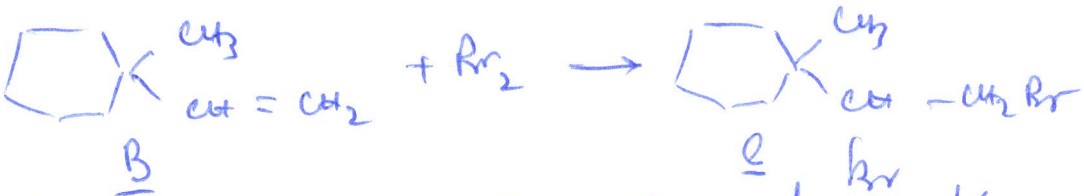

* $\underline{B} + Br_2 \longrightarrow \underline{C}$

Addition électrophile de Br_2 sur la double liaison

* $\underline{C} \xrightarrow[\Delta]{HO^{\ominus}} \underline{D} + 2H_2O + 2Br^{\ominus}$

Double élimination E_2 de HBr avec obtention d'un alcyne

$\underline{D} =$ 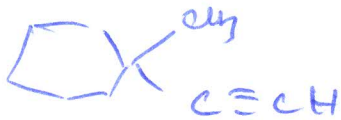

D

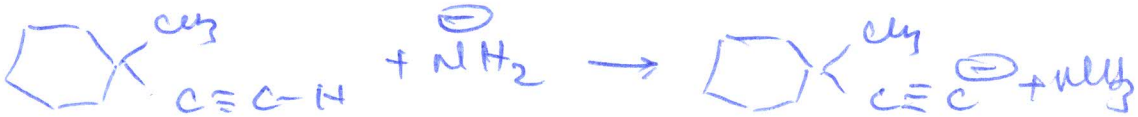

* $\underline{D} + NH_2^{\ominus} \longrightarrow \underline{E} + NH_3$

D E

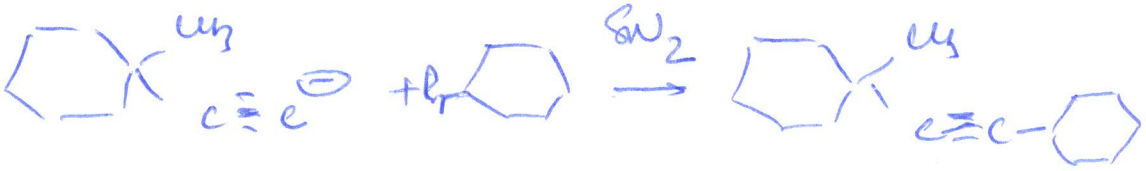

* $\underline{E} + Br-C_6H_{11} \longrightarrow \underline{F} + Br^{\ominus}$

Ex 2

a)

$$A \xrightarrow[\Delta]{KMnO_4,\ HO^-} B + C \quad (\cancel{B}\ \text{cétones})$$

Etape 1 :

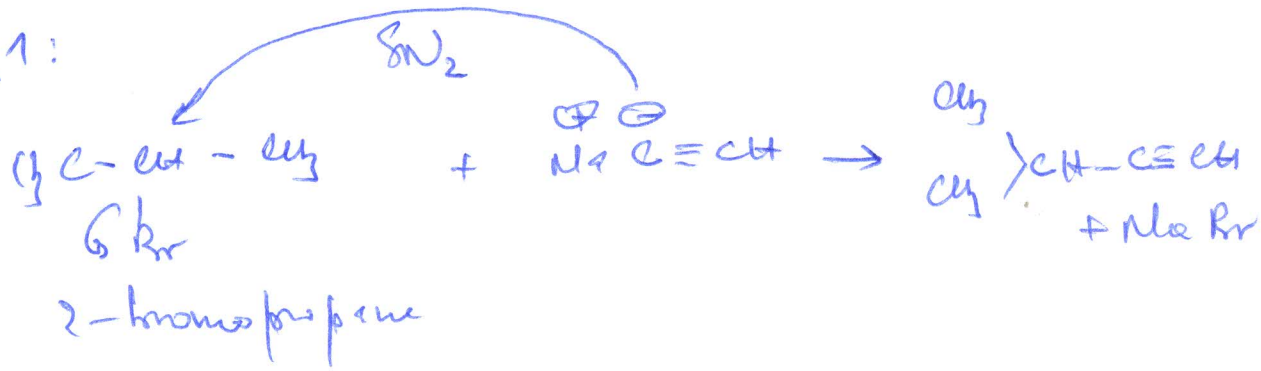

Etape 2 :

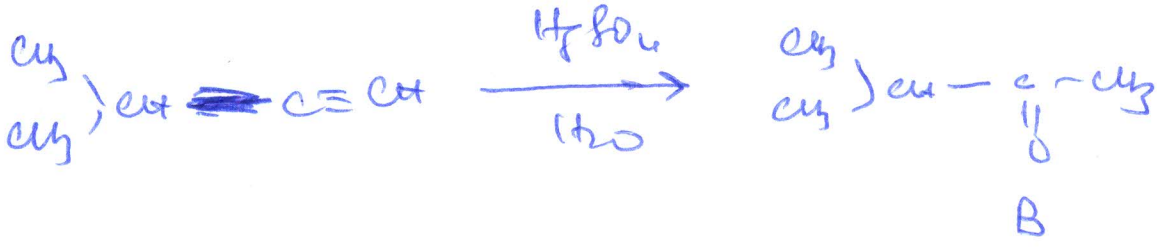

L'addition électrophile de H_2O sur une triple liaison en présence des ions mercureux donne la cétone B.

* obtention de la cétone C

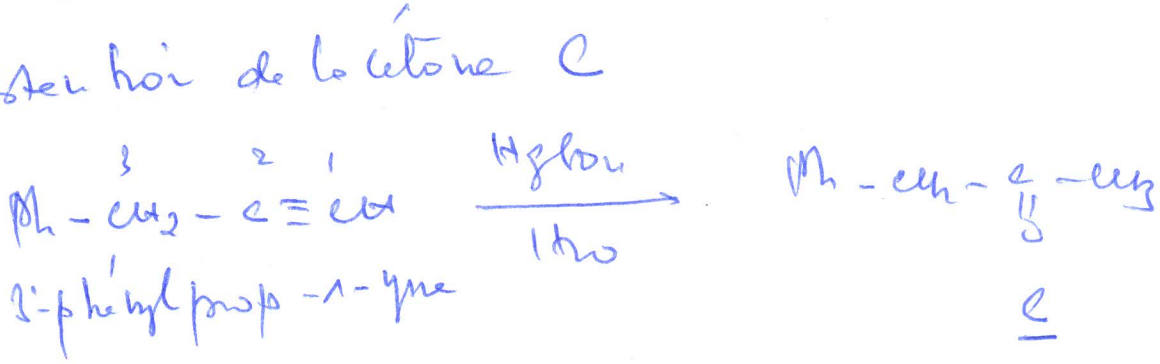

⇒ Le composé A est un éthylénique de configuration Z ou E

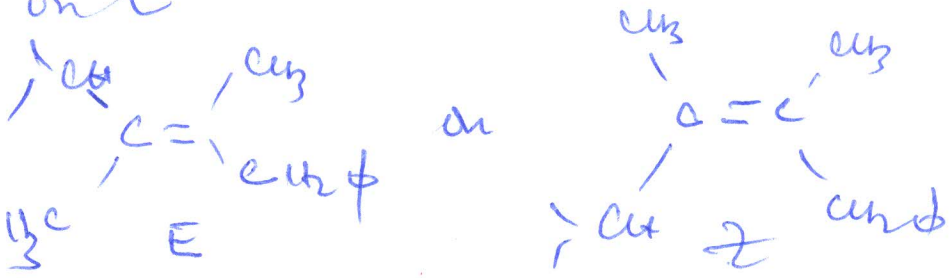

b)

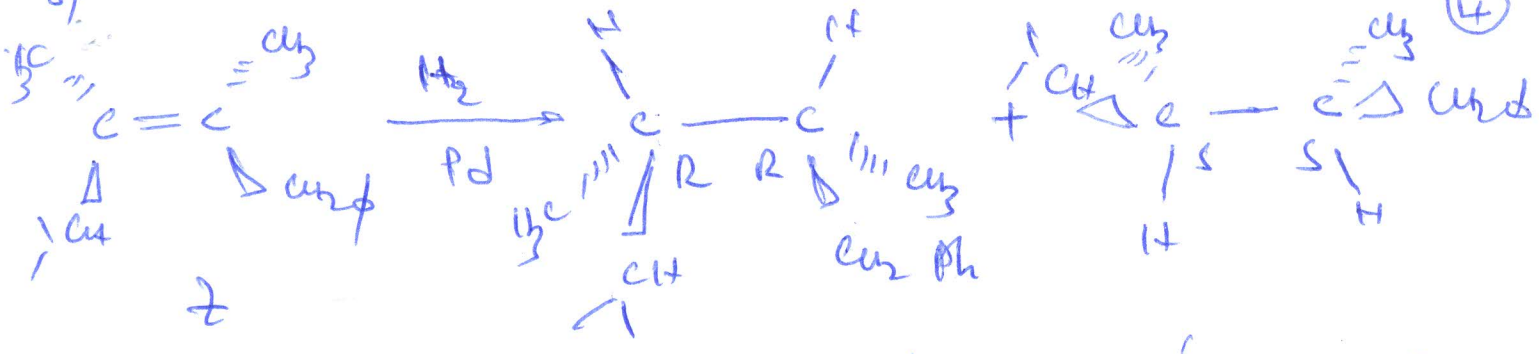

mélange d'enantiomères

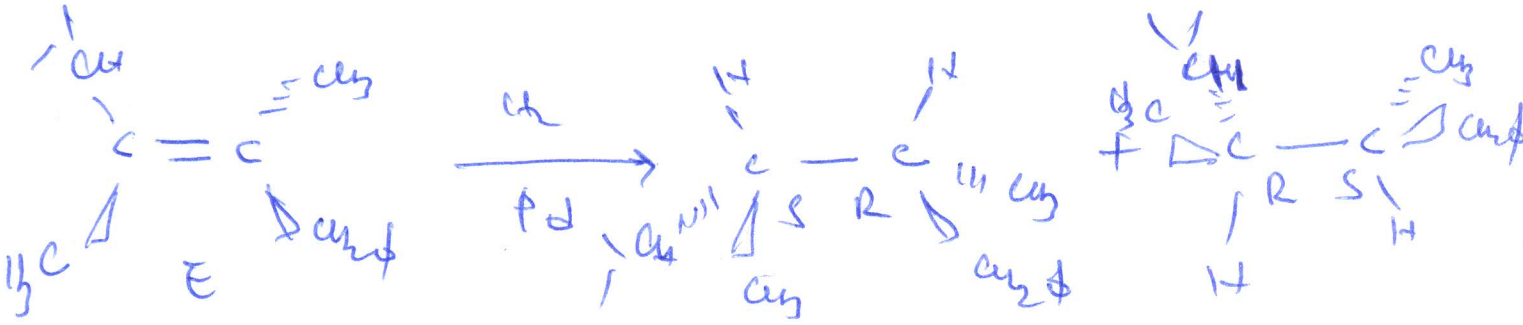

puisqu'on obtient un mélange racémique RR + SS le composé A a la configuration Z.

Exercice III

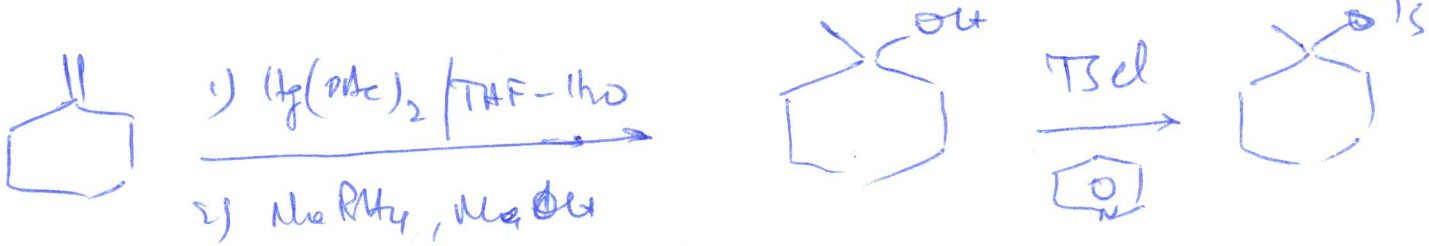

(obtention de l'alcool le plus substitué)

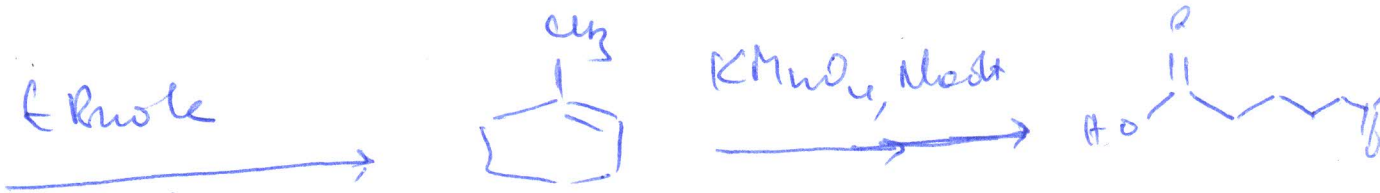

(E_2, Zaytsev)

coupure de la double liaison